Nombre_____

Dibuja los ejes de simetría de cada letra y el número de l ejes que tiene.

1. 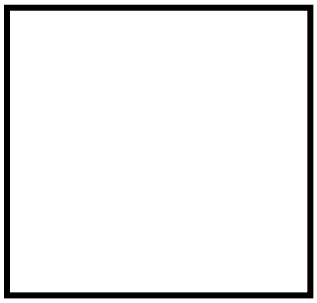 Número de ejes _____	2. 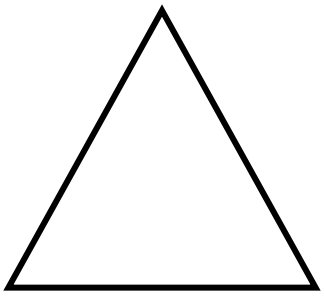 Número de ejes _____	3. 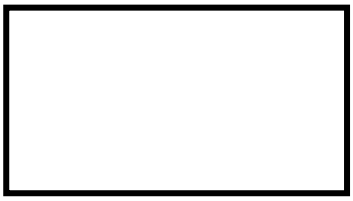 Número de ejes _____
4. 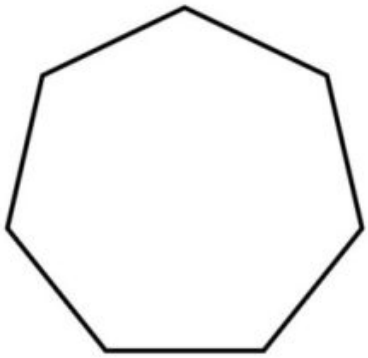 Número de ejes _____	5. 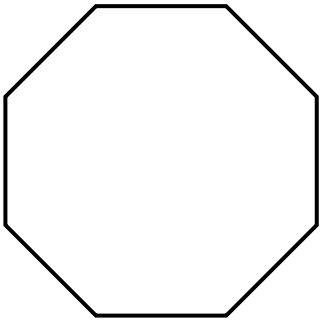 Número de ejes _____	6. 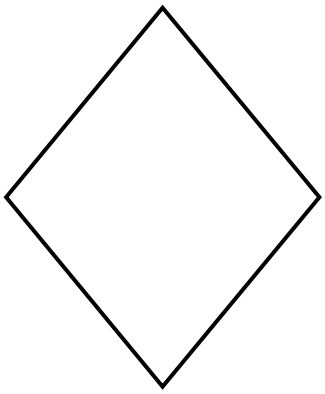 Número de ejes _____
7. 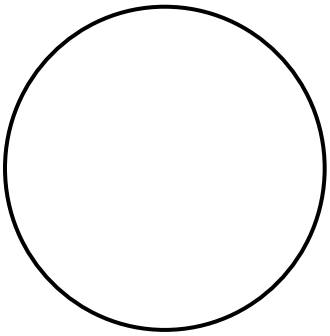 Número de ejes _____	8. 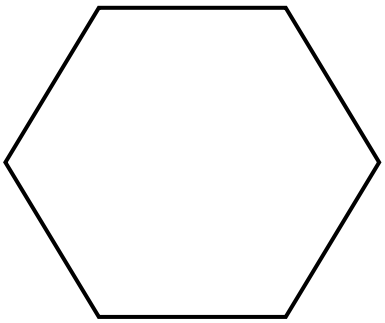 Número de ejes _____	