Nombre_____

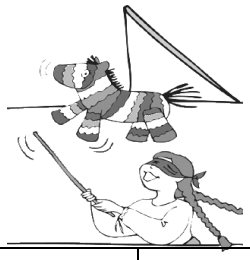

Cada dibujo muestra 1 objeto dentro de la piñata.

Total:

manzanas								_____
dulces								_____
cacahuates								_____
monedas								_____

1. ¿Cuántas _____ hay en la _____ ?_____
manzanas **piñata**

2. ¿Cuántos _____ hay en la _____ ?_____
dulces **piñata**

3. ¿Cuántas _____ hay en la _____ ?_____
monedas **piñata**

4. ¿Cuántos _____ más que _____ ?_____

5. ¿Cuántos _____ más que _____ ?_____

6. ¿Cuántos _____ más que _____ ?_____