Nombre_____

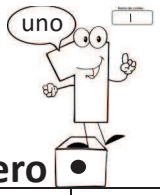

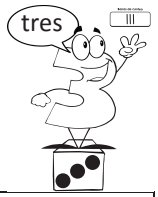

Mira los ejemplos y completa la información que corresponde.

Dados	Barras de conteo	Número	Nombre
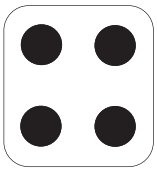	IIII	4	cuatro
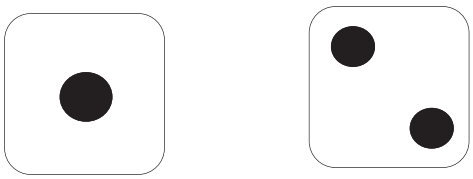	III	3	tres
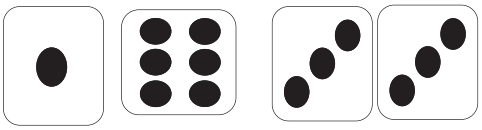			
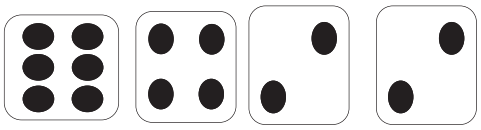			
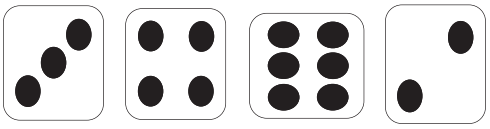			
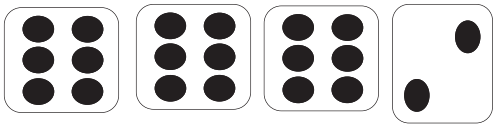			
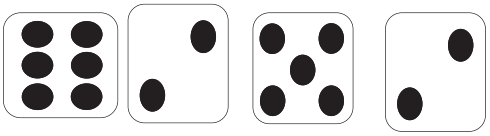			
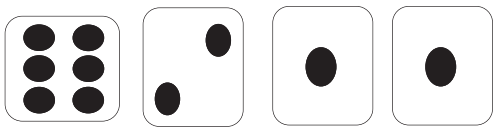			